

Μετράω τις χιονόμπαλες  
και γράφω  
ή κόβω και κολλάω το σωστό αριθμό:



2 4 3 1 5

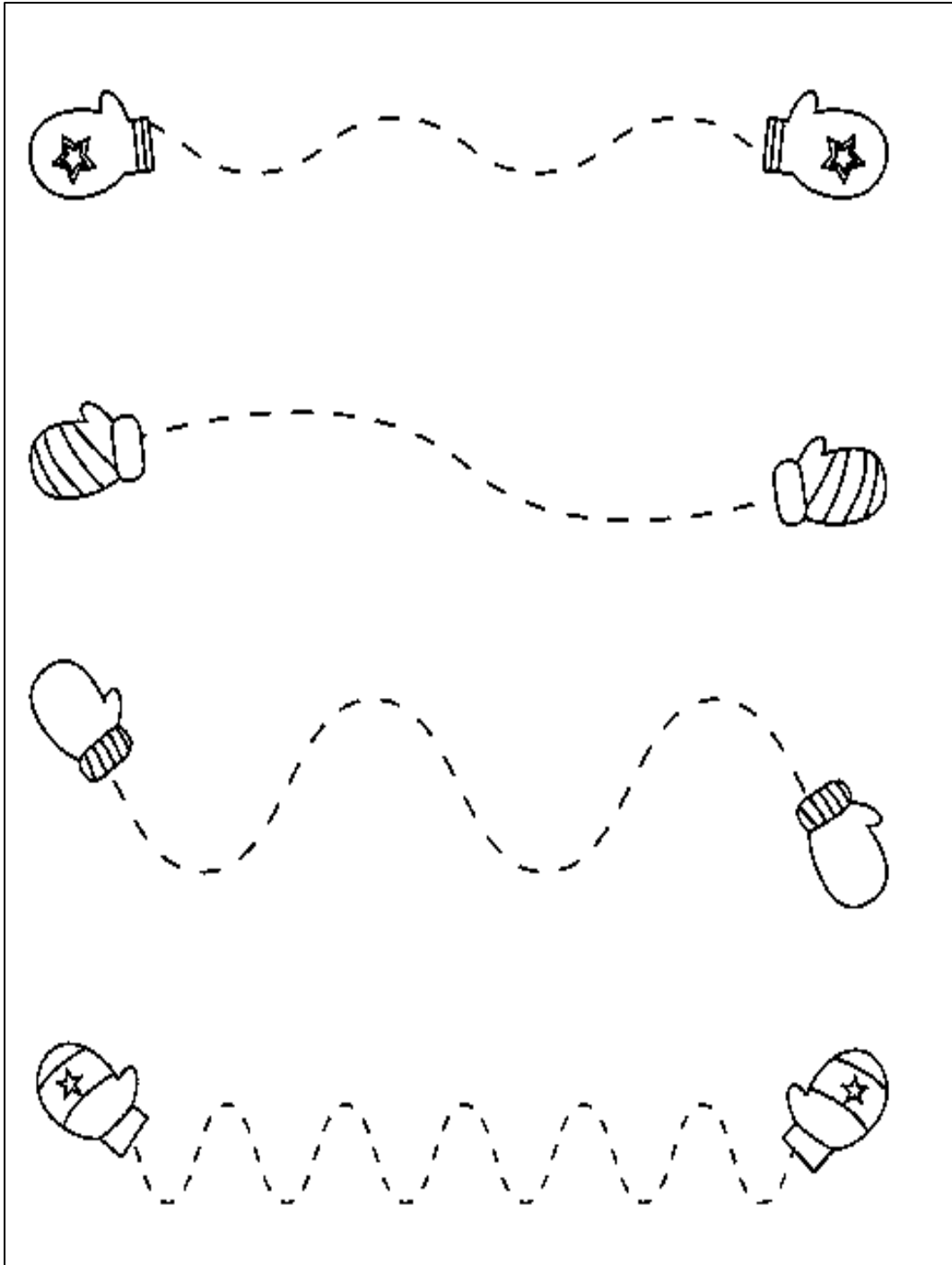
Πόσα είναι;  
Μετράω και ζωγραφίζω  
Τόσα κυκλάκια όσα τα αντικείμενα:

The worksheet contains the following items for counting and drawing:


- Row 1: 2 snow globes, 1 snowflake, 1 hat, 1 snow globe, 1 mitten, 1 snowflake, 1 mitten.
- Row 2: 1 hat, 1 snow globe, 1 snowflake, 1 mitten, 1 snow globe, 1 hat, 1 mitten.
- Row 3: 1 snowflake, 1 mitten, 1 snowflake, 1 snow globe, 1 mitten, 1 snowflake, 1 snowflake, 1 hat.

Below the objects, there are four rows of empty circles for drawing, each starting with one object from the row above:

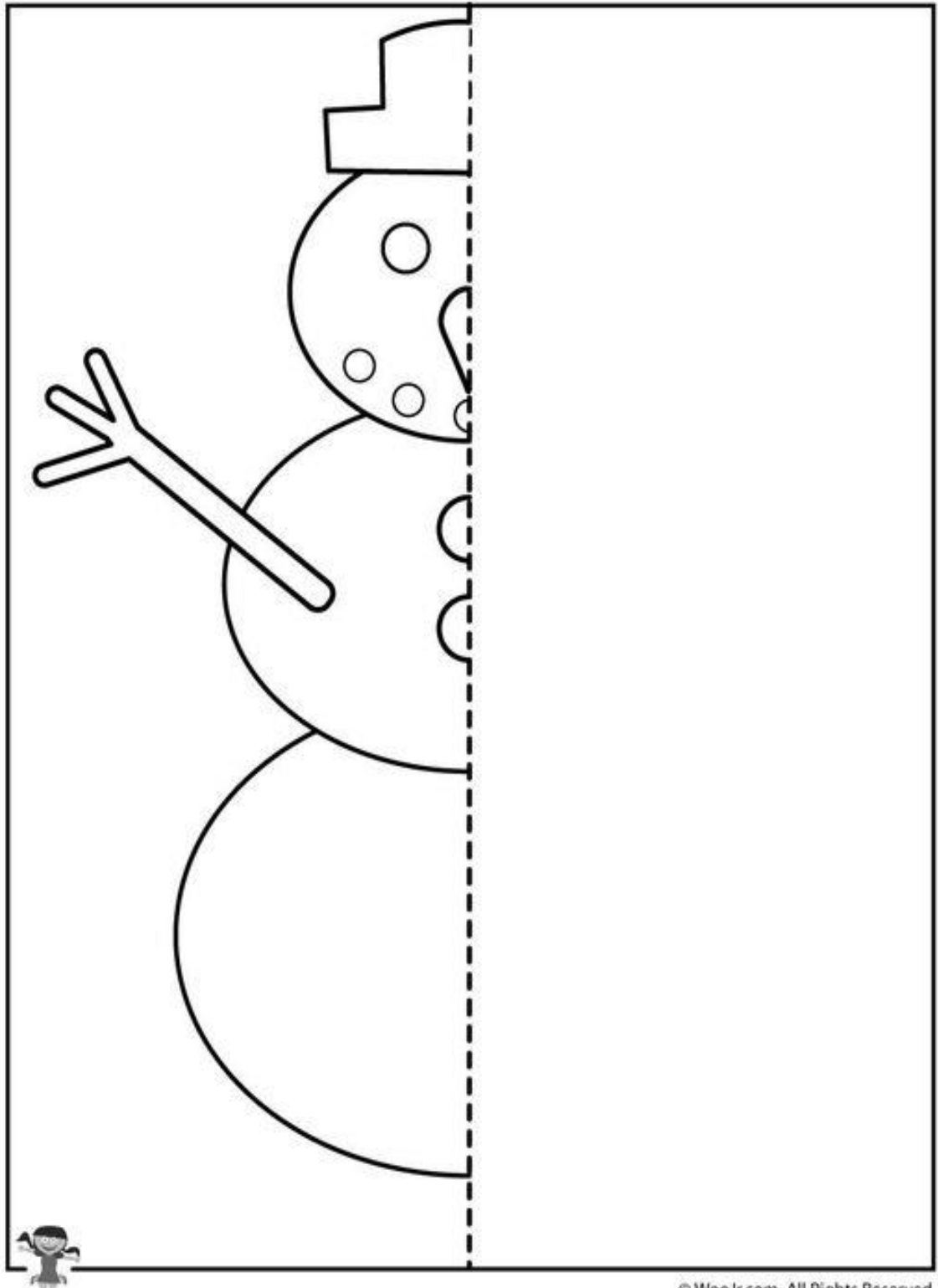
- Row 4: 1 snow globe followed by 9 empty circles.
- Row 5: 1 mitten followed by 9 empty circles.
- Row 6: 1 hat followed by 9 empty circles.
- Row 7: 1 snowflake followed by 9 empty circles.



Ενώνω τις διακεκομμένες γραμμές



Ενώνω τις διακεκομμένες γραμμές



Σχηματίζω το άλλο μισό